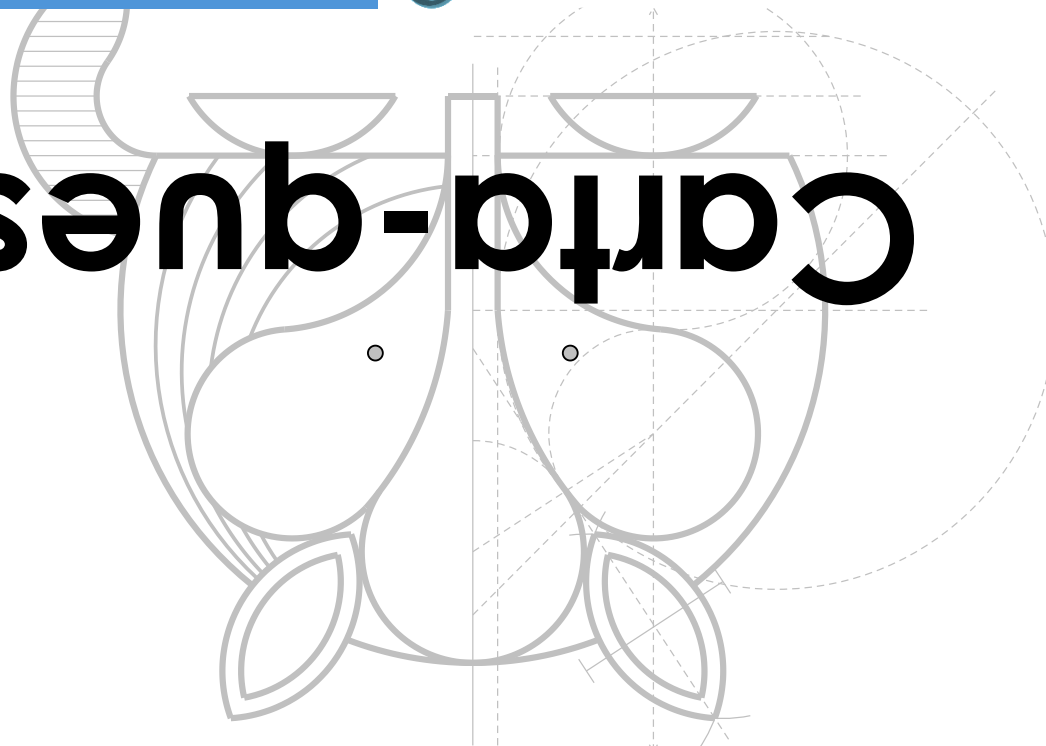


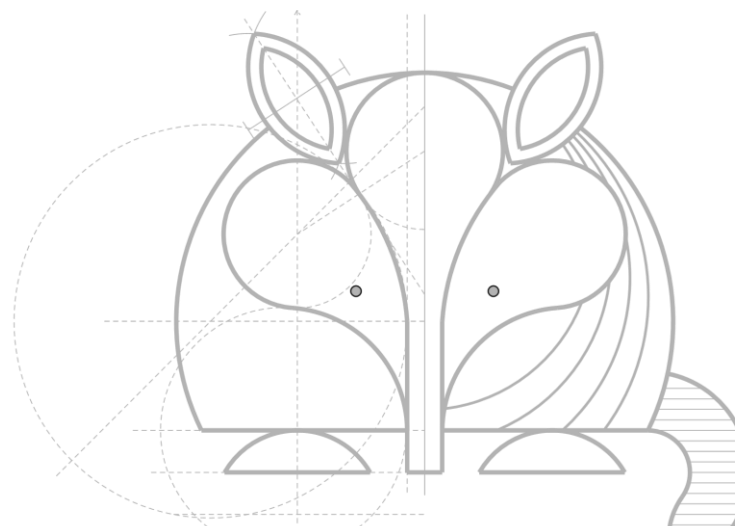

Retire o clipe para ver a  
questão



# Carta-questão



Descubra em que ponto da tabela LeBron James precisou acertar a bola para fazer três pontos para os Lakers no “*clutch time*”. Sabe-se que esse ponto (ponto L) dista 6,2 cm do vértice superior esquerdo da tabela (ponto E) e dista 3,6 cm da borda superior do equipamento (reta s):



Retire o clipe para ver o  
gabarito

Descubra em que ponto da tabela LeBron James precisou acertar a bola para fazer três pontos para os Lakers no “*clutch time*”. Sabe-se que esse ponto (ponto L) dista 6,2 cm do vértice superior esquerdo da tabela (ponto E) e dista 3,6 cm da borda superior do equipamento (reta s):

